Series Z1XYW/6

SET ~ 2

प्रश्न-पत्र कोड
Q.P. Code **31/6/2**

रोल नं.
Roll No.

परीक्षार्थी प्रश्न-पत्र कोड को उत्तर-पुस्तिका के मुख-पृष्ठ पर अवश्य लिखें ।
Candidates must write the Q.P. Code on the title page of the answer-book.

- कृपया जाँच कर लें कि इस प्रश्न-पत्र में मुद्रित पृष्ठ **31** हैं ।
- प्रश्न-पत्र में दाहिने हाथ की ओर दिए गए प्रश्न-पत्र कोड को परीक्षार्थी उत्तर-पुस्तिका के मुख-पृष्ठ पर लिखें ।
- कृपया जाँच कर लें कि इस प्रश्न-पत्र में **39** प्रश्न हैं ।
- **कृपया प्रश्न का उत्तर लिखना शुरू करने से पहले, उत्तर-पुस्तिका में प्रश्न का क्रमांक अवश्य लिखें ।**
- इस प्रश्न-पत्र को पढ़ने के लिए 15 मिनट का समय दिया गया है । प्रश्न-पत्र का वितरण पूर्वाह्न में 10.15 बजे किया जाएगा । 10.15 बजे से 10.30 बजे तक परीक्षार्थी केवल प्रश्न-पत्र को पढ़ेंगे और इस अवधि के दौरान वे उत्तर-पुस्तिका पर कोई उत्तर नहीं लिखेंगे ।

- Please check that this question paper contains **31** printed pages.
- Q.P. Code given on the right hand side of the question paper should be written on the title page of the answer-book by the candidate.
- Please check that this question paper contains **39** questions.
- **Please write down the serial number of the question in the answer-book before attempting it.**
- 15 minute time has been allotted to read this question paper. The question paper will be distributed at 10.15 a.m. From 10.15 a.m. to 10.30 a.m., the candidates will read the question paper only and will not write any answer on the answer-book during this period.

विज्ञान

SCIENCE

निर्धारित समय : **3** घण्टे | अधिकतम अंक : **80**

Time allowed : **3** hours | Maximum Marks : **80**

Get More Learning Materials Here : CLICK HERE www.studentbro.in

सामान्य निर्देश :

निम्नलिखित निर्देशों को बहुत सावधानी से पढ़िए और उनका सख़्ती से पालन कीजिए :

(i) *इस प्रश्न-पत्र में* ***39*** *प्रश्न हैं ।* ***सभी*** *प्रश्न अनिवार्य हैं ।*

(ii) *प्रश्न-पत्र* ***पाँच*** *खण्डों में विभाजित है – खण्ड-****क, ख, ग, घ*** *तथा* ***ङ*** *।*

(iii) *खण्ड –* ***क*** *में प्रश्न संख्या* ***1*** *से* ***20*** *तक बहुविकल्पीय प्रकार के* ***एक-एक*** *अंक के प्रश्न हैं ।*

(iv) *खण्ड –* ***ख*** *में प्रश्न संख्या* ***21*** *से* ***26*** *तक अति लघु-उत्तरीय प्रकार के* ***दो-दो*** *अंकों के प्रश्न हैं । इन प्रश्नों के उत्तर* ***30*** *से* ***50*** *शब्दों में दिए जाने चाहिए ।*

(v) *खण्ड –* ***ग*** *में प्रश्न संख्या* ***27*** *से* ***33*** *तक लघु-उत्तरीय प्रकार के* ***तीन-तीन*** *अंकों के प्रश्न हैं । इन प्रश्नों के उत्तर* ***50*** *से* ***80*** *शब्दों में दिए जाने चाहिए ।*

(vi) *खण्ड –* ***घ*** *में प्रश्न संख्या* ***34*** *से* ***36*** *तक दीर्घ-उत्तरीय प्रकार के* ***पाँच-पाँच*** *अंकों के प्रश्न हैं । इन प्रश्नों के उत्तर* ***80*** *से* ***120*** *शब्दों में दिए जाने चाहिए ।*

(vii) *खण्ड –* ***ङ*** *में प्रश्न संख्या* ***37*** *से* ***39*** *तक स्रोत/प्रकरण आधारित इकाइयों के मूल्यांकन के* ***चार-चार*** *अंकों के प्रश्न (उपप्रश्नों सहित) हैं ।*

(viii) *प्रश्न-पत्र में समग्र विकल्प नहीं दिया गया है । यद्यपि, कुछ खण्डों में आंतरिक विकल्प का प्रावधान दिया गया है ।*

Get More Learning Materials Here : CLICK HERE www.studentbro.in

General Instructions :

Read the following instructions carefully and strictly follow them :

(i) *This question paper contains **39** questions. **All** questions are compulsory.*

(ii) *Question paper is divided into **FIVE** sections viz. Section **A, B, C, D** and **E.***

(iii) *In section **A** - question number **1** to **20** are Multiple Choice Questions (MCQs) carrying **1** mark each.*

(iv) *In section **B** - question number **21** to **26** are Very Short Answer (VSA) type questions carrying **2** marks each. Answer to these questions should be in the range of **30** to **50** words.*

(v) *In section **C** - question number **27** to **33** are Short Answer (SA) type questions carrying **3** marks each. Answer to these questions should be in the range of **50** to **80** words.*

(vi) *In section **D** - question number **34** to **36** are Long Answer (LA) type questions carrying **5** marks each. Answer to these questions should be in the range of **80** to **120** words.*

(vii) *In section **E** - question number **37** to **39** are of 3 source-based/case-based units of assessment carrying **4** marks each with sub-parts.*

(viii) *There is no overall choice. However, an internal choice has been provided in some Sections.*

Get More Learning Materials Here : CLICK HERE www.studentbro.in

खण्ड – क

प्रश्न **1** से **20** तक के प्रश्नों में दिए गए चार विकल्पों में से सबसे उचित **एक** विकल्प चुनिए और लिखिए :

1. नीचे दिए गए रासायनिक समीकरण को संतुलित करने के लिए x और y के मान होने चाहिए क्रमशः **1**

$$2NaOH + xAl_2O_3 \longrightarrow yNaAlO_2 + H_2O$$

(a) 1, 4 (b) 1, 2

(c) 2, 4 (d) 2, 3

2. कोई विलयन हल्दी के रंग को रक्ताभ भूरा कर देता है । यदि इसी विलयन को सार्वत्रिक सूचक में डाला जाए तो उसका रंग परिवर्तित होकर कैसा हो जाएगा ? **1**

(a) बैंगनी (b) नीला

(c) लाल (d) हरा

3. किसी सीधी लम्बी धारावाही परिनालिका के भीतर चुम्बकीय क्षेत्र **1**

(a) शून्य होता है ।

(b) परिनालिका के सिरे की ओर जाने पर घटता जाता है ।

(c) परिनालिका के सिरे की ओर जाने पर बढ़ता जाता है ।

(d) प्रत्येक बिन्दु पर समान होता है ।

4. ब्राँन्ज (कांसा) मिश्रातु है **1**

(a) कॉपर और जिंक का (b) एलुमिनियम और टिन का

(c) कॉपर, टिन और जिंक का (d) कॉपर और टिन का

Get More Learning Materials Here : CLICK HERE www.studentbro.in

SECTION – A

Select and write **one** most appropriate option out of the four options given for each of the questions **1 – 20**.

1. To balance the following chemical equation the values of x and y should respectively be : **1**

$$2NaOH + xAl_2O_3 \longrightarrow yNaAlO_2 + H_2O$$

(a) 1, 4 (b) 1, 2

(c) 2, 4 (d) 2, 3

2. A solution turns the colour of turmeric to reddish brown. If the same solution is poured on universal indictor, its colour would change to – **1**

(a) violet (b) blue

(c) red (d) green

3. The magnetic field inside a long straight current carrying solenoid : **1**

(a) is zero.

(b) decreases as we move towards its end.

(c) increases as we move towards its end.

(d) is same at all points.

4. Bronze is an alloy of **1**

(a) Copper and Zinc (b) Aluminium and Tin

(c) Copper, Tin and Zinc (d) Copper and Tin

Get More Learning Materials Here : CLICK HERE www.studentbro.in

5. नीचे दो कॉलम दिए गए हैं । कॉलम I में मानव पाचन तंत्र में ग्रंथियों द्वारा स्रावित एन्जाइम और कॉलम II भोजन के अवयव जिन पर एंजाइम क्रिया करते हैं दिए गए है । सही मिलान को दर्शाने वाला विकल्प चुनिए : **1**

	कॉलम I (एन्जाइम)	**कॉलम II (अवयव)**
(a)	पेप्सिन	स्टार्च
(b)	ट्रिप्सिन	प्रोटीन
(c)	लाइपेस	प्रोटीन
(d)	एमिलेस	इमल्सीकृत वसा

6. सामान्यतः धातु के ऑक्साइड अम्लों से अभिक्रिया करते हैं, परन्तु कुछ धातुओं के ऑक्साइड क्षारकों से भी अभिक्रिया करते हैं । इस प्रकार के धात्विक ऑक्साइड हैं : **1**

I. MgO

II. ZnO

III. Al_2O_3

IV. CaO

(a) I और II (b) II और III

(c) III और IV (d) I और IV

7. वक्रता त्रिज्या 60 cm के किसी अवतल दर्पण द्वारा +2 का आवर्धन प्राप्त करने के लिए बिम्ब दूरी होनी चाहिए – **1**

(a) – 90 cm (b) – 45 cm

(c) – 30 cm (d) – 15 cm

Get More Learning Materials Here : CLICK HERE www.studentbro.in

5. Given below are two columns, Column I shows enzymes secreted by the glands in the alimentary canal of human beings and Column II indicates the components of food on which enzymes act. Choose the options showing correct matching : **1**

	Column I (Enzymes)	**Column II (Component)**
(a)	Pepsin	Starch
(b)	Trypsin	Proteins
(c)	Lipase	Proteins
(d)	Amylase	Emulsified fat

6. Metal oxides generally react with acids, but few oxides of metal also react with bases. Such metallic oxides are : **1**

I. MgO

II. ZnO

III. Al_2O_3

IV. CaO

(a) I and II (b) II and III

(c) III and IV (d) I and IV

7. To obtain a magnification of + 2 with a concave mirror of radius of curvature 60 cm the object distance must be **1**

(a) – 90 cm (b) – 45 cm

(c) – 30 cm (d) – 15 cm

Get More Learning Materials Here : CLICK HERE www.studentbro.in

8. नीचे दी गई रासायनिक समीकरणों I और II पर विचार कीजिए – **1**

I. $Mg + 2HCl \longrightarrow MgCl_2 + H_2$

II. $NaOH + HCl \longrightarrow NaCl + H_2O$

इन समीकरणों से संबंधित सही कथन है –

(a) 'I' विस्थापन अभिक्रिया और 'II' वियोजन अभिक्रिया है ।

(b) 'I' विस्थापन अभिक्रिया और 'II' द्विविस्थापन अभिक्रिया है ।

(c) 'I' और 'II' दोनों विस्थापन अभिक्रियाएँ हैं ।

(d) 'I' और 'II' दोनों द्विविस्थापन अभिक्रियाएँ हैं ।

9. नीचे दिए गए तीन पुष्पों X, Y और Z पर विचार कीजिए – इनमें से कौन सा/से पुष्प फल में विकसित होगा/होंगे ? **1**

पुष्प X	पुष्प Y	पुष्प Z
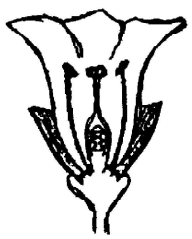	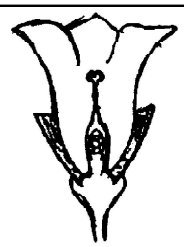	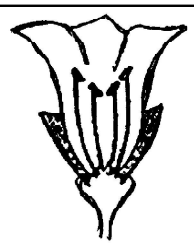

(a) केवल 'X'

(b) केवल 'Z'

(c) 'X' और 'Y'

(d) 'Y' और 'Z'

10. दो लवणों 'X' और 'Y' को पृथक–पृथक जल में घोला गया । जब इन दोनों विलयनों में फीनॉल्फ्थेलीन मिलायी गयी तो विलयन 'X' गुलाबी हो गया तथा विलयन 'Y' में कोई परिवर्तन नहीं हुआ, अतः 'X' और 'Y' हैं **1**

	(X)	(Y)
(a)	Na_2CO_3	NH_4Cl
(b)	Na_2SO_4	$NaHCO_3$
(c)	NH_4Cl	Na_2SO_4
(d)	$NaNO_3$	Na_2SO_4

Get More Learning Materials Here : CLICK HERE www.studentbro.in

8. Consider the following chemical equation I and II **1**

I. $Mg + 2HCl \longrightarrow MgCl_2 + H_2$

II. $NaOH + HCl \longrightarrow NaCl + H_2O$

The correct statement about these equations is –

(a) 'I' is a displacement reaction and 'II' is a decomposition reaction.

(b) 'I' is a displacement reaction and 'II' is double displacement reaction.

(c) Both 'I' and 'II' are displacement reactions.

(d) Both 'I' and 'II' are double-displacement reactions.

9. Consider the following three flowers namely X, Y and Z. Which flower(s) would develop into a fruit ? **1**

Flower X	Flower Y	Flower Z
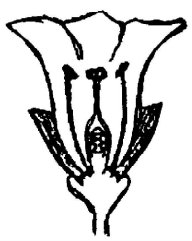	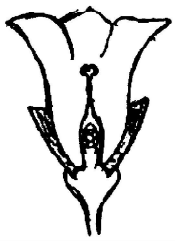	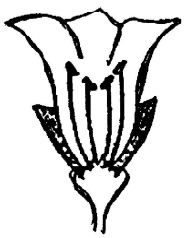

(a) 'X' only (b) 'Z' only

(c) 'X' and 'Y' only (d) 'Y' and 'Z'

10. Two salts 'X' and 'Y' are dissolved in water separately. When phenolphthalein is added to these two solutions, the solution 'X' turns pink and the solution 'Y' does not show any change in colour, therefore 'X' and 'Y' are **1**

	(X)	(Y)
(a)	Na_2CO_3	NH_4Cl
(b)	Na_2SO_4	$NaHCO_3$
(c)	NH_4Cl	Na_2SO_4
(d)	$NaNO_3$	Na_2SO_4

Get More Learning Materials Here : CLICK HERE www.studentbro.in

11. मानव नेत्र का वह भाग कौन सा है जिससे प्रकाश नेत्र में प्रवेश करता है – 1

(a) रेटिना (दृष्टिपटल)

(b) पुतली

(c) नेत्र लेंस (क्रिस्टलीय लेंस)

(d) कॉर्निया (स्वच्छ मंडल)

12.

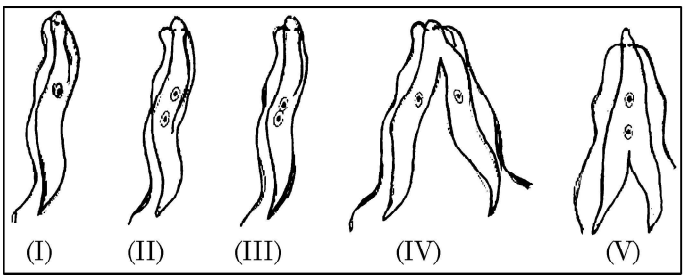

लेस्मानिया में द्विखण्डन के चरणों का सही क्रम चुनिए : 1

(a) I, II, III, IV, V (b) I, III, II, V, IV

(c) I, III, V, II, IV (d) I, II, III, V, IV

13. इन्द्रधनुष बनने में होने वाली परिघटनाएँ हैं प्रकाश का 1

(a) अपवर्तन, विक्षेपण और प्रकीर्णन

(b) अपवर्तन, परावर्तन और विक्षेपण

(c) अपवर्तन, विक्षेपण और आन्तरिक परावर्तन

(d) परावर्तन, विक्षेपण और पूर्ण आन्तरिक परावर्तन

14. मटर के पौधों के साथ किए गए किसी प्रयोग में किसी शुद्ध लम्बे पौधे (TT) का किसी शुद्ध बौने पौधे (tt) के साथ संकरण कराया गया । F_2 संतति के पौधों में शुद्ध लम्बे पौधों और शुद्ध बौने पौधों का अनुपात क्या होगा ? 1

(a) 1 : 3 (b) 3 : 1

(c) 1 : 1 (d) 2 : 1

Get More Learning Materials Here : CLICK HERE www.studentbro.in

11. In human eye the part which allows light to enter into the eye is – **1**

(a) Retina (b) Pupil

(c) Eye lens (d) Cornea

12.

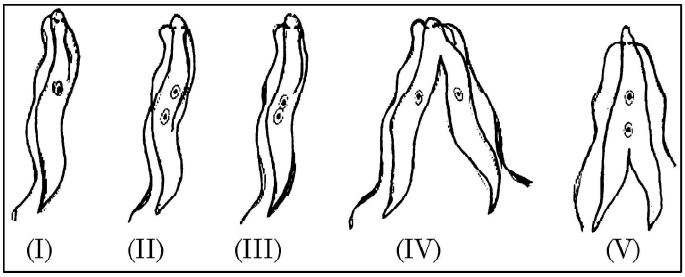

Choose the correct order of the stages of binary fission in Leishmania. **1**

(a) I, II, III, IV, V (b) I, III, II, V, IV

(c) I, III, V, II, IV (d) I, II, III, V, IV

13. The phenomena of light involved in the formation of rainbow are **1**

(a) Refraction, dispersion and scattering.

(b) Refraction, reflection and dispersion.

(c) Refraction, dispersion and internal reflection.

(d) Reflection, dispersion and total internal reflection.

14. In an experiment with pea plants, a pure tall plant (TT) is crossed with a pure short plant (tt). The ratio of pure tall plant to pure short plants in F_2 generation will be **1**

(a) 1 : 3 (b) 3 : 1

(c) 1 : 1 (d) 2 : 1

Get More Learning Materials Here : CLICK HERE www.studentbro.in

15. सीधी रेखा में चलना और साइकिल चलाना ऐसे क्रियाकलाप हैं जो मस्तिष्क के किसी भाग के कारण संभव हैं । नीचे दी गयी तालिका से इस भाग की स्थिति और नाम चुनिए : **1**

मस्तिष्क का भाग	नाम
(a) अग्र मस्तिष्क	प्रमस्तिष्क
(b) मध्य मस्तिष्क	हाइपोथैलेमस
(c) पश्च मस्तिष्क	अनुमस्तिष्क
(d) पश्च मस्तिष्क	मेडुला

16.

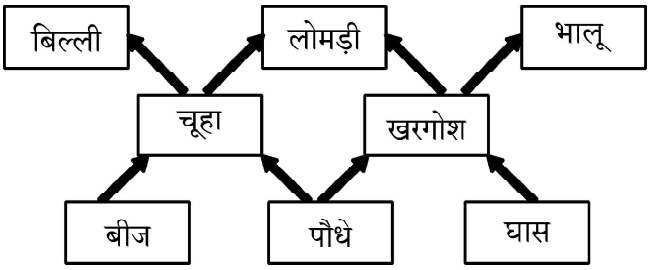

आरेख में दिए गए आहार जाल का अध्ययन कीजिए और इसमें प्राथमिक उपभोक्ता पहचानिए : **1**

(a) चूहा और भालू
(b) खरगोश और बिल्ली
(c) खरगोश और लोमड़ी
(d) चूहा और खरगोश

प्रश्न संख्या **17** से **20** अभिकथन – कारण पर आधारित प्रश्न हैं :

इन प्रश्नों में **दो** कथन – अभिकथन (A) और कारण (R) दिए गए हैं । इन प्रश्नों के उत्तर नीचे दिए अनुसार उचित विकल्प को चुनकर दीजिए :

(a) (A) और (R) दोनों सही हैं तथा (R) द्वारा (A) की सही व्याख्या हो रही है ।

(b) (A) और (R) दोनों सही हैं, परन्तु (R) द्वारा (A) की सही व्याख्या नहीं हो रही है ।

(c) (A) सही है, परन्तु (R) गलत है ।

(d) (A) गलत है, परन्तु (R) सही है ।

Get More Learning Materials Here : CLICK HERE www.studentbro.in

15. Walking in a straight line and riding a bicycle are the activities which are possible due to a part of the brain. Choose the correct location and name of this part from the given table : **1**

	Part of the Brain	**Name**
(a)	Fore brain	Cerebrum
(b)	Mid brain	Hypothalamus
(c)	Hind brain	Cerebellum
(d)	Hind brain	Medulla

16.

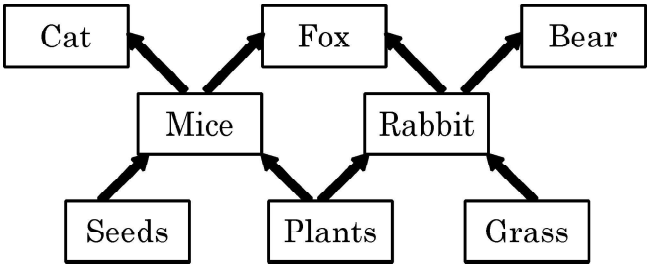

Study the given figure of a Food web and identify the primary consumer in the food web: **1**

(a) Mice and Bear
(b) Rabbit and Cat
(c) Rabbit and Fox
(d) Mice and Rabbit

Q. No. 17 to **20** are Assertion – Reasoning based questions.

These consists of two statements –

Assertion (A) and Reason (R). Answer these questions selecting the appropriate option given below :

(a) Both Assertion (A) and Reason (R) are true and Reason (R) is the correct explanation of (A).

(b) Both Assertion (A) and Reason (R) are true but Reason (R) is not the correct explanation of (A).

(c) Assertion (A) is true, but Reason (R) is false.

(d) Assertion (A) is false, but Reason (R) is true.

Get More Learning Materials Here : CLICK HERE www.studentbro.in

17. **अभिकथन (A) :** एथेनॉल का गलनांक और क्वथनांक सोडियम के गलनांक और क्वथनांक की अपेक्षा निम्न होता है । **1**

कारण (R) : आयनी यौगिकों के अणुओं के बीच आकर्षण बल अत्यधिक प्रबल होते हैं ।

18. **अभिकथन (A) :** किसी पारितंत्र में जैव और अजैव घटक होते हैं । **1**

कारण (R) : सभी पारितंत्रों में जीवन की उत्तरजीविता के लिए जैव और अजैव घटकों की महत्त्वपूर्ण भूमिका होती है और ये दोनों स्वतंत्र रूप से कार्य करते हैं ।

19. **अभिकथन (A) :** यह सुझाव दिया जाता है कि किसी अम्ल को तनुकृत करते समय विलयन को लगातार विलोडित करते हुए जल को अम्ल में मिलाना चाहिए, अम्ल को जल में नहीं डालना चाहिए । **1**

कारण (R) : अम्ल को जल में विलीन करने की प्रक्रिया अत्यधिक ऊष्मक्षेपी होती है ।

20. **अभिकथन (A) :** अमीबा अपनी कोशिकीय सतह से अंगुली जैसे प्रवर्धों से भोजन ग्रहण करता है । **1**

कारण (R) : सभी एककोशिकीय जीव अपना भोजन सम्पूर्ण कोशिकीय सतह से ग्रहण करते हैं ।

खण्ड – ख

प्रश्न संख्या **21** से **26** अति लघु-उत्तरीय प्रश्न हैं ।

21. धातु का कोई नाइट्रेट 'A' गर्म किए जाने पर धातु का ऑक्साइड बनाता है और कोई भूरी गैस 'B' और एक अन्य रंगहीन गैस निकलती है, जो जलने में सहायक है । 'A' का जलीय विलयन पोटैशियम आयोडाइड से अभिक्रिया करके पीला अवक्षेप बनाता है ।

(a) 'A' और 'B' को पहचानिए ।

(b) उपरोक्त कथन में होने वाली दोनों अभिक्रियाओं के रासायनिक समीकरण दीजिए । **2**

Get More Learning Materials Here : CLICK HERE www.studentbro.in

17. **Assertion (A) :** Melting point and boiling point of ethanol are lower than that of sodium chloride. **1**

Reason (R) : The forces of attraction between the molecules of ionic compoünds are very strong.

18. **Assertion (A) :** An ecosystem consists of biotic components and abiotic components. **1**

Reason (R) : Biotic and abiotic components play important roles for the sustenance of life and work independently in all ecosystems.

19. **Assertion (A) :** It is advised that while diluting an acid one should add water to acid and not acid to water keeping the solution continuously stirred. **1**

Reason (R) : The process of dissolving an acid into water is highly exothermic.

20. **Assertion (A) :** Amoeba takes in food using finger like extensions of the cell surface. **1**

Reason (R) : In all unicellular organisms, the food is taken in by the entire cell surface.

SECTION – B

Q. No. **21** to **26** are Very Short Answer Questions.

21. A metal nitrate 'A' on heating gives a metal oxide along with evolution of a brown coloured gas 'B' and a colourless gas, which helps in burning. Aqueous solution of 'A' when reacted with potassium iodide forms a yellow precipitate.

(a) Identify 'A' and 'B'

(b) Name the types of both the reactions involved in the above statement. **2**

Get More Learning Materials Here : CLICK HERE www.studentbro.in

22.

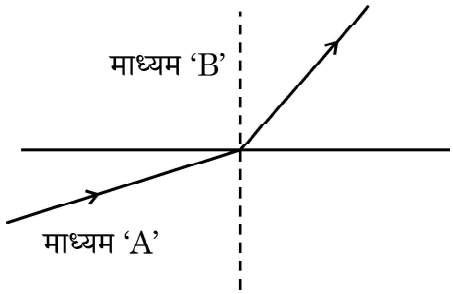

आरेख में दर्शाए अनुसार कोई प्रकाश माध्यम A से माध्यम B में प्रवेश करती है ।

(a) इन दोनों माध्यमों में से कौन सा माध्यम अन्य माध्यम के सापेक्ष सघन है ? अपने उत्तर की पुष्टि कीजिए । **1**

(b) यदि माध्यम A में प्रकाश की चाल v_a और माध्यम B में प्रकाश की चाल v_b है, तो माध्यम B का माध्यम A के सापेक्ष अपवर्तनांक क्या है ? **1**

अथवा

(a) कोई प्रकाश किरण हीरे से आरम्भ होकर हीरे और जल को पृथक करने वाले अन्तरापृष्ठ पर आपतन करती है । इस प्रकरण में प्रकाश के अपवर्तन को दर्शाने के लिए नामांकित आरेख खींचिए । **1**

(b) हीरे और जल के निरपेक्ष अपवर्तनांक क्रमशः 2.42 और 1.33 हैं । हीरे के सापेक्ष जल का अपवर्तनांक ज्ञात कीजिए । **1**

23. निम्नलिखित की दिशा को निर्धारित करने वाला नियम लिखिए –

(a) किसी धारावाही सीधे चालक के चारों ओर उत्पन्न चुम्बकीय क्षेत्र की दिशा, तथा

(b) किसी चुम्बकीय क्षेत्र में क्षेत्र के लम्बवत् स्थित धारावाही सीधे चालक पर आरोपित बल की दिशा **2**

Get More Learning Materials Here : CLICK HERE www.studentbro.in

22.

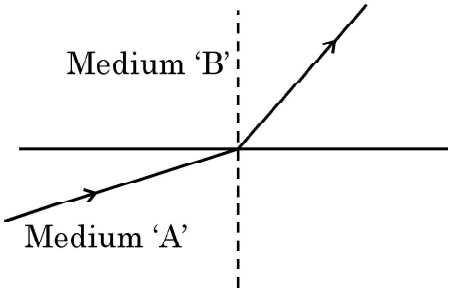

A light ray enters from medium A to medium B as shown in the figure.

(a) Which one of the two media is denser w.r.t. other medium ? Justify your answer. **1**

(b) If the speed of light in medium A is v_a and in medium B is v_b, what is the refractive index of B with respect to A. **1**

OR

(a) A ray of light starting from diamond is incident on the interface separating diamond and water. Draw a labelled ray diagram to show the refraction of light in this case. **1**

(b) Absolute refractive indices of diamond and water are 2.42 and 1.33 respectively. Find the value of refractive index of water w.r.t. diamond. **1**

23. State the rule to determine the direction of a (a) magnetic field produced around a straight conductor carrying current and (b) force experienced by a current carrying straight conductor placed in a magnetic field which is perpendicular to it. **2**

Get More Learning Materials Here : CLICK HERE www.studentbro.in

24. 6 Ω, 4 Ω और 4 Ω के तीन प्रतिरोधक इस प्रकार एक-दूसरे से संयोजित हैं कि संयोजन का कुल प्रतिरोध 8 Ω है। इस व्यवस्था को दर्शाने के लिए आरेख खींचिए और अपने उत्तर की पुष्टि के लिए कारण दीजिए। **2**

25. हमारी मुख गुहा के तरल में उपस्थित एन्ज़ाइम का नाम लिखिए। इसको उत्पन्न करने वाली ग्रंथि का उल्लेख कीजिए। यदि इस एन्ज़ाइम का स्रावण रुक जाए तो हमारी पाचन क्रिया पर क्या प्रभाव होगा ? **2**

26. (a) संवेदनशील पादपों की पत्तियों की गति और प्ररोह के प्रकाश की ओर गति के बीच दो अन्तरों की सूची बनाइए। **2**

अथवा

(b) दो न्यूरॉनों के बीच अंतर्ग्रथन (सिनेप्स) पर क्या होता है ? संक्षेप में लिखिए। **2**

खण्ड – ग

प्रश्न संख्या **27** से **33** लघु-उत्तरीय प्रश्न हैं।

27. परिनालिका किसे कहते हैं ? कोई परिनालिका चुम्बक की भाँति कब व्यवहार करती हैं ? किसी परिनालिका के चुम्बकीय क्षेत्र के पैटर्न को आरेखित कीजिए और चुम्बकीय क्षेत्र रेखाओं की दिशाएँ भी अंकित कीजिए। **3**

28. निकट दृष्टि दोष होने के कारण दीजिए। किरण आरेखों की सहायता से निम्नलिखित को दर्शाइए –

(a) निकट दृष्टि दोष युक्त नेत्र द्वारा प्रतिबिम्ब बनना

(b) उपयुक्त लेंस के उपयोग द्वारा निकट दृष्टि दोष का संशोधन **3**

Get More Learning Materials Here : CLICK HERE www.studentbro.in

24. Three resistors of 6 Ω, 4 Ω and 4 Ω are connected together so that the total resistance is 8 Ω. Draw a diagram to show this arrangement and give reason to justify your answer. **2**

25. Give the name of the enzyme present in the fluid in our mouth cavity. State the gland which produces it. What would happen to the digestion process if this gland stops secreting this enzyme ? **2**

26. (a) List two differences between the movement of leaves of a sensitive plant and the movement of a shoot towards light. **2**

OR

(b) What happens at synapse between two neurons ? State briefly. **2**

SECTION – C

Q. No. **27** to **33** are Short Answer Questions.

27. What is a solenoid ? When does a solenoid behave as a magnet ? Draw the pattern of the magnetic field produced inside it showing the directions of the magnetic field lines. **3**

28. State reasons for Myopia. With the help of ray diagrams, show the

(a) image formation by a myopic eye, and

(b) correction of myopia using an appropriate lens. **3**

Get More Learning Materials Here : CLICK HERE www.studentbro.in

29. (a) मटर के पौधें की भाँति कुछ पादप दूसरे पादप पर प्रतान की सहायता से ऊपर चढ़ते हैं । ऐसा क्यों होता है, व्याख्या कीजिए । इस प्रकार की गति के लिए उत्तरदायी पादप हॉर्मोन का नाम लिखिए । **3**

अथवा

(b) गुरुत्व, जल और रसायनों के नियंत्रण में होने वाली परिघटनाओं का नाम लिखिए और प्रत्येक का एक-एक ऐसा उदाहरण दीजिए जो इन गतियों को दर्शाता है । **3**

30. मानव शरीर में ऑक्सीजनित और विऑक्सीजनित रुधिर के परिवहन की प्रक्रिया की व्याख्या कीजिए । **3**

31. विद्युत के तारों में उपयोग होने वाली रक्ताभ भूरी धातु के चूर्ण को जब अत्यधिक गर्म किया जाता है तो वह काली हो जाती है । जब इस काले पदार्थ पर हाइड्रोजन गैस प्रवाहित की जाती है, तो यह अपना मूल रंग प्राप्त कर लेता है । इस सूचना के आधार पर नीचे दिए गए प्रश्नों के उत्तर दीजिए – **3**

(a) धातु और गर्म करने पर बने काले पदार्थ का नाम लिखिए ।

(b) उपरोक्त सूचना में होने वाली दोनों रासायनिक अभिक्रियाओं के संतुलित रासायनिक समीकरण लिखिए ।

32. (a) किसी पदार्थ 'X' का उपयोग भवन निर्माण की सामग्री के रूप में किया जाता है और यह जल में अविलेय है । तनु HCl से अभिक्रिया करके यह पदार्थ किसी गैस को उत्पन्न करता है जो चूने के पानी को दूधिया कर देती है । **3**

(i) 'X' का रासायनिक नाम और सूत्र लिखिए ।

(ii) उपरोक्त कथन में होने वाली रासायनिक अभिक्रियाओं के रासायनिक समीकरण लिखिए ।

अथवा

Get More Learning Materials Here : CLICK HERE www.studentbro.in

29. (a) Some plants like pea plants have tendrils which help them to climb up other plants. Explain how is it done. Name the plant hormone responsible for this movement. **3**

OR

(b) Name the phenomenon occurring in plants which are under the control of gravity, water and chemicals with one example each that shows the movement involved. **3**

30. Explain the process of transport of oxygenated and deoxygenated blood in a human body. **3**

31. A reddish brown metal used in electrical wires when powdered and heated strongly turns black. When hydrogen gas is passed over this black substance, it regains its original colour. Based on this information answer the following questions – **3**

(a) Name the metal and the black substance formed.

(b) Write balanced chemical equations for the two reactions involved in the above information.

32. (a) A substance 'X' is used as a building material and is insoluble in water. When it reacts with dil. HC*l*, it produces a gas which turns lime water milky. **3**

(i) Write the chemical name and formula of 'X'.

(ii) Write chemical equations for the chemical reactions involved in the above statements.

OR

Get More Learning Materials Here : CLICK HERE www.studentbro.in

(b) किसी धातु 'M' की तनु अम्ल से अभिक्रिया होने पर कोई गैस 'G' निकलती है । इसी धातु की किसी क्षारक से अभिक्रिया होने पर वही गैस 'G' निकलती है । **3**

(i) गैस 'G' का नाम लिखिए ।

(ii) इस गैस की उपस्थिति का परीक्षण आप किस प्रकार करेंगे ?

(iii) इस धातु की (1) किसी अम्ल तथा (2) किसी क्षारक के साथ अभिक्रिया के रासायनिक समीकरण लिखिए ।

33. मोर, पौधे, चूहे और साँप से बनी किसी आहार शृंखला में यदि कोई हानिकर रसायन प्रवेश कर जाता है, तो इन जीवों में से किसके शरीर में इस रसायन की सबसे अधिक सांद्रता हो सकती है ? अपने उत्तर की पुष्टि कीजिए । होने वाली प्रक्रिया का नाम और उसकी परिभाषा लिखिए । **3**

खण्ड – घ

प्रश्न संख्या **34** से **36** दीर्घ–उत्तरीय प्रश्न हैं ।

34. (a) (i) समावयव क्या होते हैं ? आण्विक सूत्र C_3H_6O के दो यौगिकों की संरचनाएँ खींचिए और उनके नाम लिखिए ।

(ii) साबुन क्या हैं ? ये अपमार्जकों (डिटरजैन्ट) से किस प्रकार भिन्न हैं ? कठोर जल में साबुन प्रभावी रूप से कार्य क्यों नहीं करते हैं ? **5**

अथवा

(b) (i) कार्बन यौगिकों की समजातीय श्रेणी किसे कहते हैं ? एल्काइनों का सामान्य सूत्र लिखिए । इस श्रेणी के पहले समजात का नाम लिखिए और उसकी इलेक्ट्रॉन–बिन्दु संरचना खींचिए ।

(ii) किसी कार्बन यौगिक के प्रकार्यात्मक समूह से क्या तात्पर्य है ? एल्कोहॉलों और कार्बोक्सिलिक अम्लों में उपस्थित प्रकार्यात्मक समूहों के सूत्र लिखिए । **5**

Get More Learning Materials Here : CLICK HERE www.studentbro.in

(b) A metal 'M' on reacting with dilute acid liberates a gas 'G'. The same metal also liberates gas 'G' when reacts with a base. **3**

(i) Write the name of gas 'G'.

(ii) How will you test the presence of this gas ?

(iii) Write chemical equations for the reactions of the metal with (1) an acid and (2) a base.

33. If a harmful chemical enters in a food chain comprising peacock, plants, rats and snakes, which of these organisms is likely to have the highest concentration of the chemical in its body. Justify your answer. Name the process involved and define it. **3**

SECTION – D

Q. No. 34 to **36** are Long Answer Questions.

34. (a) (i) What are isomers ? Write the structures of two compounds having molecular formula C_3H_6O and give their names.

(ii) What are soaps ? How are they chemically different from detergents ? Why do soaps not work effectively in hard water ? **5**

OR

(b) (i) What is a homologous series of carbon compounds ? Write general formula for alkynes. Name and draw the electron dot structure of first homologue of this series.

(ii) State the meaning of the functional group in an organic compound. Write the formula of the functional group present in alcohols and carboxylic acids. **5**

Get More Learning Materials Here : CLICK HERE www.studentbro.in

35. (a) (i) किसी चालक के प्रतिरोध से क्या तात्पर्य है ? इसके SI मात्रक की परिभाषा लिखिए ।

(ii) उन दो कारकों की सूची बनाइए जिन पर किसी आयताकार चालक का प्रतिरोध निर्भर करता है ।

(iii) किसी तार के प्रतिरोध पर क्या प्रभाव होगा यदि तार की

(1) लम्बाई दो गुनी और

(2) त्रिज्या भी दो गुनी कर दी जाए ?

अपने उत्तर की पुष्टि कीजिए । **5**

अथवा

(b) किसी विद्युत परिपथ में तीन 100 W के बल्बों को श्रेणी में किसी स्रोत से संयोजित किया गया है तथा किसी अन्य परिपथ में इसी वॉटता के तीन बल्बों को समान स्रोत से पार्श्व में संयोजित किया गया है ।

(i) क्या दोनों परिपथों में बल्ब समान चमक के साथ जलेंगे ? अपने उत्तर की पुष्टि कीजिए ।

(ii) अब यदि दोनों परिपथों में प्रत्येक में एक बल्ब फ्यूज़ हो जाए, तो क्या अन्य बल्ब निरन्तर जलते रहेंगे ? अपने उत्तर के लिए कारण दीजिए । **5**

36. निम्नलिखित के लिए कारण दीजिए :

(a) जनन के समय विभिन्न प्रोटीनों की वंशागति शारीरिक अभिकल्पों में विविधता उत्पन्न करेगी ।

(b) यदि परागण नहीं हुआ है, तो पुष्प में निषेचन नहीं हो सकता है ।

(c) खण्डन अथवा पुनरुद्भवन द्वारा सभी बहुकोशिकीय जीवों से नयी व्यष्टियों को जन्म नहीं दिया जा सकता है ।

(d) कायिक प्रवर्धन का उपयोग केवल कुछ प्रकार के पादपों को उगाने के लिए ही किया जाता है ।

(e) लैंगिक जनन करने वाले जीवों में जनकों और संततियों में गुणसूत्रों की संख्या समान होती है । **5**

Get More Learning Materials Here : CLICK HERE www.studentbro.in

35. (a) (i) What is meant by resistance of a conductor ? Define its SI unit.

(ii) List two factors on which the resistance of a rectangular conductor depends.

(iii) How will the resistance of a wire be affected if its

(1) length is doubled, and

(2) radius is also doubled ?

Give justification for your answer. **5**

OR

(b) In an electric circuit three bulbs of 100 W each are connected in series to a source. In another circuit set of three bulbs of the same wattage are connected in parallel to the same source.

(i) Will the bulb in the two circuits glow with the same brightness ? Justify your answer.

(ii) Now, let one bulb in both the circuits get fused. Will the rest of the bulbs continue to glow in each circuit ? Give reason for your answer. **5**

36. Give reason for the following :

(a) During reproduction inheritance of different proteins will lead to altered body designs.

(b) Fertilization cannot take place in flowers if pollination does not occur.

(c) All multicellular organisms cannot give rise to new individuals through fragmentation or regeneration.

(d) Vegetative propagation is practised for growing only some type of plants.

(e) The parents and off-springs of organisms reproducing sexually have the same number of chromosomes. **5**

Get More Learning Materials Here : CLICK HERE www.studentbro.in

खण्ड – ङ

प्रश्न संख्या 37 से 39 प्रकरण आधारित / सामग्री आधारित प्रश्न हैं, जिनमें 2 से 3 लघु उप–भाग हैं। इनमें से एक उप–भाग में आन्तरिक चयन प्रदान किया गया है।

37. किसी छात्र ने नीचे तालिका में दर्शाए अनुसार विभिन्न फोकस दूरियों के तीन अवतल दर्पण लिए और किसी बिम्ब को इन दर्पणों से विभिन्न दूरियों पर रखकर प्रतिबिम्ब बनना देखने के लिए प्रयोग किए। **4**

प्रकरण संख्या	बिम्ब दूरी	फोकस दूरी
I	45 cm	20 cm
II	30 cm	15 cm
III	20 cm	30 cm

अब नीचे दिए गए प्रश्नों के उत्तर दीजिए :

(a) प्रकरण I में बनने वाले प्रतिबिम्ब के दो गुणों की सूची बनाइए।

(b) तालिका में दिए गए किस एक प्रकरण में दर्पण समान साइज़ का वास्तविक प्रतिबिम्ब बनाएगा ? और क्यों ?

(c) दंत चिकित्सकों द्वारा किस प्रकार का दर्पण उपयोग किया जाता है ? कारण दीजिए कि वे इस प्रकार के दर्पणों का उपयोग क्यों करते हैं।

अथवा

(c) तालिका को देखकर उस स्थिति (बिम्ब दूरी और फोकस दूरी) को पहचानिए जो उस परिस्थिति से मेल खाती है जिसमें अवतल दर्पणों का उपयोग शेविंग दर्पणों की भाँति किया जाता है। इस प्रकरण में प्रतिबिम्ब बनना दर्शाने के लिए किरण आरेख खींचिए।

Get More Learning Materials Here : CLICK HERE www.studentbro.in

SECTION – E

Q. No. 37 to 39 are case based / data based questions with 2 to 3 short sub-parts. Internal choice is provided in one of these sub-parts.

37. A student took three concave mirrors of different focal lengths and performed the experiment to see the image formation by placing an object at different distances with these mirrors as shown in the following table. **4**

Case No.	Object-distance	Focal length
I	45 cm	20 cm
II	30 cm	15 cm
III	20 cm	30 cm

Now answer the following questions :

(a) List two properties of the image formed in Case I.

(b) In which one of the cases given in the table, the mirror will form real image of same size and why ?

(c) Name the type of mirror used by dentists. Give reason why do they use such type of mirrors.

OR

(c) Look at the table and identify the situation (object distance and focal length) which resembles the situation in which concave mirrors are used as shaving mirrors ? Draw a ray diagram to show the image formation in this case.

Get More Learning Materials Here : CLICK HERE www.studentbro.in

38. अभिक्रियाशीलता के आधार पर धातुओं को तीन वर्गों में विभाजित किया गया है – 4

(i) निम्न अभिक्रियाशील धातुएँ

(ii) मध्यम अभिक्रियाशील धातुएँ

(iii) उच्च अभिक्रियाशील धातुएँ

इसीलिए धातुओं को उनके रासायनिक गुणधर्मों के आधार पर शुद्ध रूप में उनके अयस्कों से निष्कर्षित किया जाता है । उच्च अभिक्रियाशील धातुओं का उनके अयस्कों से निष्कर्षण गलित अयस्क के विद्युत अपघटन द्वारा किया जाता है । निम्न अभिक्रियाशील धातुओं का उनके सल्फाइड अयस्कों से निष्कर्षण उनको ऑक्साइडों में परिवर्तित करके किया जाता है । इन धातुओं के ऑक्साइडों से केवल इन्हें गर्म करके धातुओं का अपचयन किया जाता है ।

(a) उस धातु को अपचयित करने की प्रक्रिया का नाम लिखिए जो वायु और जल दोनों के साथ अत्यधिक तीव्र अभिक्रिया करती है ।

(b) एलुमिनियम को उसके ऑक्साइड से अपचयित करने के लिए अपचायक के रूप में कार्बन का उपयोग नहीं किया जा सकता है । क्यों ?

(c) सिनाबार से मरकरी प्राप्त करने की विधि का संक्षेप में वर्णन कीजिए । इस प्रक्रिया में होने वाली रासायनिक अभिक्रियाओं के रासायनिक समीकरण लिखिए ।

अथवा

(c) प्रत्येक के लिए रासायनिक समीकरण देते हुए भर्जन और निस्तापन के बीच विभेदन कीजिए ।

Get More Learning Materials Here : CLICK HERE www.studentbro.in

38. On the basis of reactivity metals are grouped into three categories – **4**

(i) Metals of low reactivity

(ii) Metals of medium reactivity

(iii) Metals of high reactivity

Therefore metals are extracted in pure form from their ores on the basis of their chemical properties.

Metals of high reactivity are extracted from their ores by electrolysis of the molten ore.

Metals of low reactivity are extracted from their sulphide ores, which are converted into their oxides. The oxides of these metals are reduced to metals by simple heating.

(a) Name the process of reduction used for a metal that gives vigorous reaction with air and water both.

(b) Carbon cannot be used as a reducing agent to obtain aluminium from its oxide ? Why ?

(c) Describe briefly the method to obtain mercury from cinnabar. Write the chemical equation for the reactions involved in the process.

OR

(c) Differentiate between roasting and calcination giving chemical equation for each.

Get More Learning Materials Here : CLICK HERE www.studentbro.in

39. मानव के सभी गुणसूत्र पूर्णरूपेण युग्म नहीं होते । मानव में अधिकांश गुणसूत्र माता और पिता (मातृक और पैतृक) के गुणसूत्र की प्रतिकृति (प्रतिरूप) होते हैं । हममें इस प्रकार के 22 जोड़े हैं । परन्तु एक जोड़ा जिसे लिंग सूत्र कहते हैं, सदैव ही पूर्ण जोड़ा नहीं होता है । स्त्रियों (मादाओं) में लिंग गुणसूत्र का पूर्ण जोड़ा होता है परन्तु पुरुषों (नरों) में यह जोड़ा परिपूर्ण जोड़ा नहीं होता है । इस जोड़े का एक गुणसूत्र सामान्य आकार तथा दूसरा गुणसूत्र अपेक्षाकृत छोटा होता है । **4**

(a) मानवों में किसी युग्मनज में और प्रत्येक युग्मक में कितने गुणसूत्र उपस्थित होते हैं ?

(b) "कुछ सरीसृपों का लिंग निर्धारण पूर्णरूपेण पर्यावरण पर निर्भर करता है ।" टिप्पणी कीजिए ।

(c) "किसी शिशु का लिंग मात्र संयोग है और इसके लिए माता-पिता (जनकों) में से किसी को भी उत्तरदायी नहीं माना जा सकता है ।" केवल प्रवाह आरेख द्वारा इस कथन की पुष्टि कीजिए ।

अथवा

(c) मानव मादा में बनने वाले सभी युग्मकों में केवल X-गुणसूत्र ही क्यों होते हैं ?

Get More Learning Materials Here : CLICK HERE www.studentbro.in

39. All human chromosomes are not paired. Most human chromosomes have a maternal and a paternal copy, and we have 22 such pairs. But one pair called the sex chromosomes, is odd in not always being a perfect pair. Women have a perfect pair of sex chromosomes. But men have a mismatched pair in which one is normal sized while the other is a short one. **4**

(a) In humans, how many chromosomes are present in a Zygote and in each gamete ?

(b) A few reptiles rely entirely on environmental cues for sex determination. Comment.

(c) "The sex of a child is a matter of chance and none of the parents are considered to be responsible for it". Justify it through flow chart only.

OR

(c) Why do all the gametes formed in human females have an X chromosome ?

Get More Learning Materials Here : CLICK HERE www.studentbro.in

Get More Learning Materials Here : CLICK HERE www.studentbro.in

Strictly Confidential: (For Internal and Restricted use only)
Secondary School Examination, 2023
Marking Scheme – Science (SUBJECT CODE -086)
(PAPER CODE –31/6/2)

General Instructions: -

1. You are aware that evaluation is the most important process in the actual and correct assessment of the candidates. A small mistake in evaluation may lead to serious problems which may affect the future of the candidates, education system and teaching profession. To avoid mistakes, it is requested that before starting evaluation, you must read and understand the spot evaluation guidelines carefully.

2. **"Evaluation policy is a confidential policy as it is related to the confidentiality of the examinations conducted, Evaluation done and several other aspects. Its' leakage to public in any manner could lead to derailment of the examination system and affect the life and future of millions of candidates. Sharing this policy/document to anyone, publishing in any magazine and printing in News Paper/Website etc may invite action under various rules of the Board and IPC."**

3. Evaluation is to be done as per instructions provided in the Marking Scheme. It should not be done according to one's own interpretation or any other consideration. Marking Scheme should be strictly adhered to and religiously followed. **However, while evaluating, answers which are based on latest information or knowledge and/or are innovative, they may be assessed for their correctness otherwise and due marks be awarded to them. In class-X, while evaluating two competency-based questions, please try to understand given answer and even if reply is not from marking scheme but correct competency is enumerated by the candidate, due marks should be awarded.**

4. The Marking scheme carries only suggested value points for the answers. These are in the nature of Guidelines only and do not constitute the complete answer. The students can have their own expression and if the expression is correct, the due marks should be awarded accordingly.

5. The Head-Examiner must go through the first five answer books evaluated by each evaluator on the first day, to ensure that evaluation has been carried out as per the instructions given in the Marking Scheme. If there is any variation, the same should be zero after delibration and discussion. The remaining answer books meant for evaluation shall be given only after ensuring that there is no significant variation in the marking of individual evaluators.

6. Evaluators will mark(√) wherever answer is correct. For wrong answer CROSS 'X" be marked. Evaluators will not put right (✓) while evaluating which gives an impression that answer is correct and no marks are awarded. **This is most common mistake which evaluators are committing.**

7. If a question has parts, please award marks on the right-hand side for each part. Marks awarded for different parts of the question should then be totaled up and written in the left-hand margin and encircled. This may be followed strictly.

8. If a question does not have any parts, marks must be awarded in the left-hand margin and encircled. This may also be followed strictly.

9. If a student has attempted an extra question, answer of the question deserving more marks should be retained and the other answer scored out with a note **"Extra Question"**.

Get More Learning Materials Here : CLICK HERE www.studentbro.in

10. No marks to be deducted for the cumulative effect of an error. It should be penalized only once.

11. A full scale of marks **80** (example 0 to 80/70/60/50/40/30 marks as given in Question Paper) has to be used. Please do not hesitate to award full marks if the answer deserves it.

12. Every examiner has to necessarily do evaluation work for full working hours i.e., 8 hours every day and evaluate 20 answer books per day in main subjects and 25 answer books per day in other subjects (Details are given in Spot Guidelines).This is in view of the reduced syllabus and number of questions in question paper.

13. Ensure that you do not make the following common types of errors committed by the Examiner in the past:-
    - Leaving answer or part thereof unassessed in an answer book.
    - Giving more marks for an answer than assigned to it.
    - Wrong totaling of marks awarded on a reply.
    - Wrong transfer of marks from the inside pages of the answer book to the title page.
    - Wrong question wise totaling on the title page.
    - Wrong totaling of marks of the two columns on the title page.
    - Wrong grand total.
    - Marks in words and figures not tallying / not same.
    - Wrong transfer of marks from the answer book to online award list.
    - Answers marked as correct, but marks not awarded. (Ensure that the right tick mark is correctly and clearly indicated. It should merely be a line. Same is with the X for incorrect answer.)
    - Half or a part of answer marked correct and the rest as wrong, but no marks awarded.

14. While evaluating the answer books if the answer is found to be totally incorrect, it should be marked as cross (X) and awarded zero (0)Marks.

15. Any unassessed portion, non-carrying over of marks to the title page, or totaling error detected by the candidate shall damage the prestige of all the personnel engaged in the evaluation work as also of the Board. Hence, in order to uphold the prestige of all concerned, it is again reiterated that the instructions be followed meticulously and judiciously.

16. The Examiners should acquaint themselves with the guidelines given in the "**Guidelines for spot Evaluation**" before starting the actual evaluation. Examiners should acquaint themselves with the guidelines given in the Guidelines for spot Evaluation before starting the actual evaluation.

17. Every Examiner shall also ensure that all the answers are evaluated, marks carried over to the title page, correctly totaled and written in figures and words.

18. The candidates are entitled to obtain photocopy of the Answer Book on request on payment of the prescribed processing fee. All Examiners/Additional Head Examiners/Head Examiners are once again reminded that they must ensure that evaluation is carried out strictly as per value points for each answer as given in the Marking Scheme

Get More Learning Materials Here : CLICK HERE www.studentbro.in

MARKING SCHEME

Secondary School Examination, 2023

SCIENCE (Subject Code-086)

[Paper Code:31/6/2]

Maximum Marks: 80

Q. No.	EXPECTED ANSWER / VALUE POINTS	Marks	Total Marks
	SECTION—A		
1.	(b)	1	1
2.	(b)	1	1
3.	(d)	1	1
4.	(d)	1	1
5.	(b)	1	1
6.	(b)	1	1
7.	(d)	1	1
8.	(b)	1	1
9.	(c)	1	1
10.	(a)	1	1
11.	(d)	1	1
12.	(b)	1	1
13.	(c)	1	1
14.	(c)	1	1
15.	(c)	1	1
16.	(d)	1	1
17.	(a)	1	1
18.	(c)	1	1
19.	(d)	1	1
20.	(c)	1	1

Get More Learning Materials Here : CLICK HERE www.studentbro.in

	SECTION B		
21.	(a) A = Lead Nitrate/$Pb(NO_3)_2$ B = Nitrogen dioxide/NO_2 (b) Decomposition reaction Double-displacement or Precipitation reaction.	½ ½ ½ ½	2
22.	(a) Medium B In medium B ray of light bends towards normal / $\angle r < \angle i$ (b) Refractive index of Medium 'B' with respect of Medium 'A' is $n_{BA} = \frac{v_a}{v_b}$ **OR** (a) 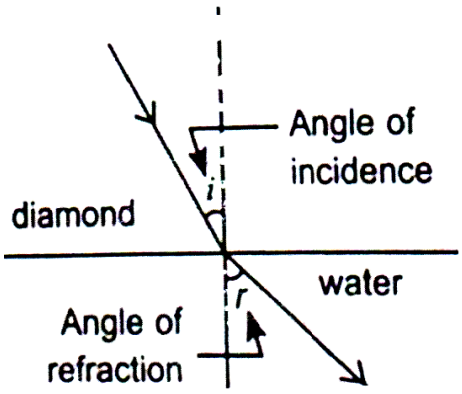 **(Credit marks for $\angle$ i , $\angle$ r and arrows.)** (b) $n_{21} = \frac{n_{2a}}{n_{1a}}$ $\frac{1 \cdot 33}{2 \cdot 42}$ or 0·55	½ ½ 1 1 ½ ½	2
23.	(a)**Right-Hand Thumb Rule :** Hold the current carrying conductor in right hand, such that thumb indicates direction of current, then the fingers will wrap around conductor in the direction of field lines of the magnetic field.	1	

Get More Learning Materials Here : CLICK HERE www.studentbro.in

	Alternate answer of the statement 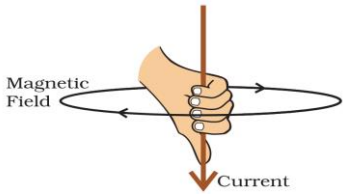 (b)**Fleming's Left Hand Rule:** Stretch the forefinger, middle finger, and thumb of the left hand such that they are mutually perpendicular to each other. If the forefinger indicates the direction of the magnetic field, the middle finger indicates the direction of current, then the thumb points in the direction of motion or force acting on the conductor. **Alternate answer of the statement** 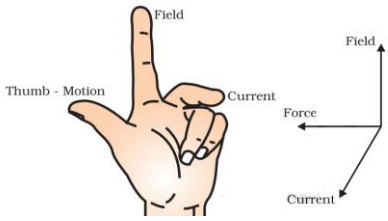 **All the physical quantities mentioned in the diagram are mutually perpendicular to each other.**	1	2
24.	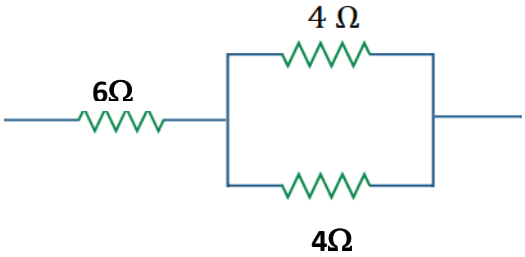 $\frac{1}{R_p} = \left(\frac{1}{4} + \frac{1}{4}\right) = \frac{2}{4} => R_p = 2\Omega$ R=6Ω + 2Ω	1 ½ ½	2
25.	Salivary amylase / Ptyalin – Enzyme. Salivary gland The breakdown of starch into sugar will not take place.	½ ½ 1	2
26.	(a) Movement of Leaves of Sensitive plant / Movement of shoot towards light It is not a growth related movement. / It is due to the growth in plant stem Fast / Slow		

Get More Learning Materials Here : CLICK HERE www.studentbro.in

Reversible response	Irreversible response
Non directional movement.	Directional movement.
Stimulus -touch	Stimulus -light

or any other (any two) — 1+1

OR

(b) At synapse the electrical signals are converted into chemicals, that can easily cross the gap and pass on to the next neurons, where it is again converted into electric signals. In this way the impulse is transmitted from one neuron to another. — 2 — 2

SECTION C

27.

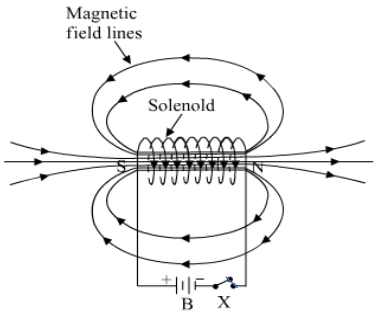

- A solenoid is a coil of many turns of insulated copper wires wrapped closely in the shape of a cylinder — 1
- When electric current is passed through it — 1

— 1

(Deduct ½ mark if direction of current or magnetic field is not marked.) — 3

28.

- excessive curvature of the eye lens — ½
- elongation of the eyeball — ½

(a)

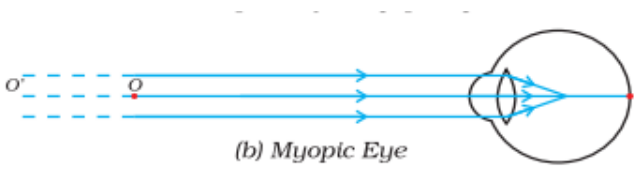

(b) Myopic Eye — 1

(b)

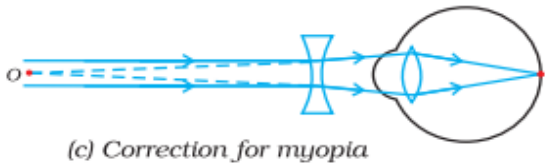

(c) Correction for myopia — 1 — 3

Get More Learning Materials Here : CLICK HERE www.studentbro.in

29.	(a) • Tendrils are sensitive to touch, when they come in contact with any support. The part of the tendril in contact with the object does not grow as rapidly as the part of the tendril away from the object. This causes the tendril to circle around the object and cling to it. • Auxin **OR** (b) Geotropism : - Downward growth of roots/Growth of roots in response to gravity. Hydrotropism : - Movement of roots towards water. Chemotropism : - growth of pollen tubes towards ovule in response to chemical.	2 1 ½ , ½ ½ , ½ ½ , ½	3
30.	• Oxygen rich blood from the lungs comes to the left atrium of heart. • It then contracts and the blood is transferred to left ventricle. • Left ventricle in turn contracts and the blood is pumped out to the body. • Deoxygenated blood from the body enters the right atrium. • On its contraction, blood enters into right ventricle • Right ventricle pumps it to the lungs for oxygenation	½ ½ ½ ½ ½ ½	3
31.	(a) Cu / Copper CuO / Copper Oxide (b) $2Cu + O_2 \xrightarrow{Heat} 2CuO$ $CuO + H_2 \rightarrow Cu + H_2O$	½ ½ 1 1	3
32.	(a) (i) Chemical Name : Calcium Carbonate Chemical formula : $CaCO_3$ (ii) • $CaCO_3 + 2HCl \rightarrow CaCl_2 + H_2O + CO_2 \uparrow$ • $Ca(OH)_2 + CO_2 \rightarrow CaCO_3 + H_2O$ **OR** (b) (i) Hydrogen / H_2 (ii) The gas burns with a pop sound (iii) (1) $2HCl + Zn \rightarrow ZnCl_2 + H_2$ (2) $2NaOH + Zn \rightarrow Na_2ZnO_2 + H_2$	½ ½ 1 1 ½ ½ 1 1	3

Get More Learning Materials Here : CLICK HERE www.studentbro.in

33.	• Peacock • Because peacock is occupying the top level of this food chain and the concentration of these non-biodegradable chemicals increase as we move up in a food chain. • Process involved - Biomagnification The increase in the concentration of harmful chemicals or (non-biodegradable substances) which accumulate progressively in the successive trophic levels of a food chain.	½ 1 ½ 1	3
	SECTION D		
34.	(a) (i) Compounds having same molecular formula but different structural formula Structures are : $CH_3CH_2-\overset{\overset{O}{\|}}{C}-H$ Propanal $CH_3-\overset{\overset{O}{\|}}{C}-CH_3$ Propanone (ii) •Soaps are sodium or potassium salts of long-chain carboxylic acids / $R\text{-}COO^- Na^+$ • detergents are ammonium salts with chlorides or bromides ions or Sodium salts of sulphonic acids/ $R\text{-}OSO_3^- Na^+$ • Soaps react with calcium or magnesium ions present in hard water to form an insoluble substance / soaps react with hard water forming scum. **OR** (b) (i) A series of compounds in which the same functional group substitutes for hydrogen in a carbon chain / having similar chemical. properties and differ by– CH_2. General formula C_nH_{2n-2} Ethyne	1 ½ , ½ ½ , ½ ½ ½ 1 1 ½	

Get More Learning Materials Here : CLICK HERE www.studentbro.in

	Electronic dot structure 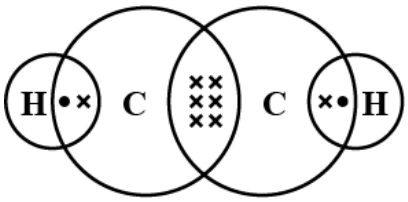 (ii) Functional group is an atom or a group of atoms (hetero atom) bonded to a carbon chain. It defines the chemical property of the organic compound. Alcohol – OH Carboxylic Acid – COOH / $-\overset{\overset{\large O}{\|}}{C}-OH$	½ 1 1 ½ ½	5
35.	(a) (i) The property of conductor to resist the flow of charges through it. If potential difference across the two ends of a conductor is 1V and the current through it is 1A, then resistance 'R' of the conductor is 1Ω. Alternate answer $1\Omega = \frac{1 \text{ volt}}{1 \text{ ampere}}$ / $\frac{1\,V}{1A}$ (ii) • Length of the conductor • Area of cross-section of the conductor • Nature of the material • Temperature **(any two)** (iii) (1) The resistance will become one half of its original value. $R = \rho\frac{l}{A} = \rho\frac{l}{\pi r^2}$ $R' = \frac{\rho . 2L}{\pi(2r)^2}$ (2) $R' = \frac{\rho . l}{\pi(2r)^2} . \frac{2}{4} = \frac{R}{2}$ Resistance will reduce to one half. **OR**	1 1 ½ , ½ ½ ½ ½ ½	

Get More Learning Materials Here : CLICK HERE www.studentbro.in

	(b) (i) No • In series combination overall resistance will increase hence decreasing the current . Potential difference also divides. Therefore power consumption is less by each bulb and glows with less brightness. • In parallel combination each bulb will get the required potential difference hence the required current and will glow with its normal brightness. (ii) None of the bulb glows in series combination as the circuit gets broken and current stops flowing. In parallel combination the other two bulbs will glow with same brightness as the same voltage is available to them.	1 1 1 1 1	5
36.	(a) As DNA is the information source for making proteins. If the information is changed, different protein will be made and will lead to altered body design. (b) In the absence of pollination no male gametes will be available for fertilisation. (c) Because in many multi cellular organisms specialised cells are organised into tissues, tissues form organ occupying definite positions in the body. (d) 1. Plants can bear flowers and fruits earlier than those produced from seeds. 2. It enables the propagation of plants such as banana, orange, rose and jasmine which have lost the capacity to produce seeds. 3. The plants produced are genetically similar enough to the parent plant to have all the characteristics **(any one point)** (e) During gamete formation the number of chromosomes is reduced to half. When the zygote is formed / at the time of fertilisation, fusion of male and female gametes restores the original number of chromosomes in the offspring as in the parent.	1 1 1 ½ , ½ 1	5
	SECTION E		
37.	(a) Real, inverted, diminished (Any two) (b) Case II Because focal length of mirror is 15 cm, object distance is 30cm which means the object is placed at C.	½ , ½ ½ ½	

Get More Learning Materials Here : CLICK HERE www.studentbro.in

	(c) Dentists use concave mirrors Because concave mirror forms erect and enlarged image when the object is very close to the mirror. **OR** (c) Case III 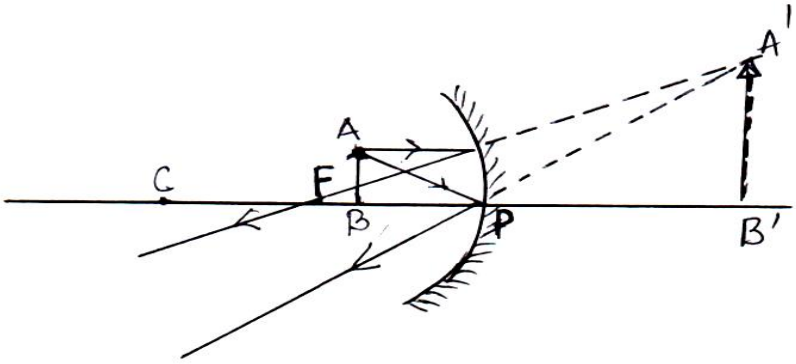 (Deduct ½ mark if direction of ray is not marked.)	1 1 1 1	4
38.	(a) By electrolytic reduction (b) Carbon cannot reduce the oxides of highly reactive metals / these metals have more affinity for oxygen than carbon. (c) When Cinnabar is heated in the presence of air, it is first converted into mercuric oxide. / This is then reduced to mercury. $2HgS + 3O_2 \xrightarrow{heat} 2HgO + 2SO_2$ $2HgO \xrightarrow{heat} 2Hg + O_2$ **OR** (c) Roasting: A process in which sulphide ores are converted into oxides by heating strongly in the presence of excess air $2ZnS + 3O_2 \xrightarrow{heat} 2ZnO + 2SO_2$ Calcination: A process in which carbonate ores are heated in limited supply air. $ZnCO_3 \xrightarrow{heat} ZnO + CO_2$ **(or any other)**	1 1 1 ½ ½ 2	4
39.	(a) Zygote – 23 pairs / 46 chromosomes. Gamete – 23 chromosomes. (b) The temperature at which fertilised eggs are kept determines whether the animals developing in the eggs are male or female.	½ ½ 1	

Get More Learning Materials Here : CLICK HERE www.studentbro.in

	(c) 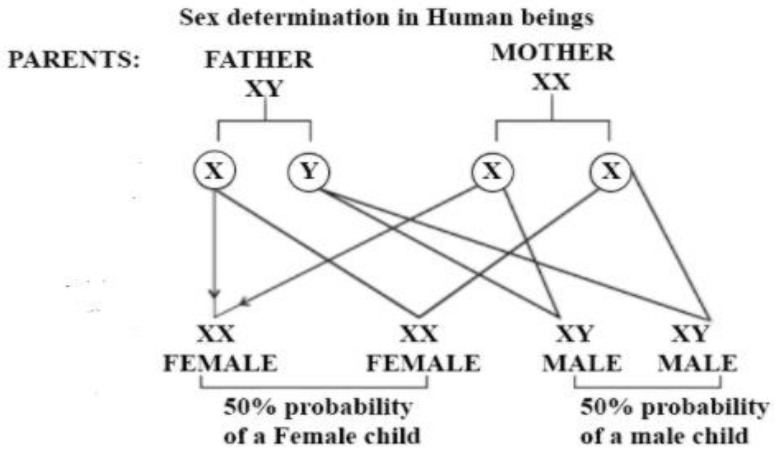		
	OR	2	
	(c) The 23rd pair or the sex chromosome in human females contains 'XX' chromosome. At the time of gamete formation, each gamete gets one X-chromosome from mother	2	4

* **

Get More Learning Materials Here : CLICK HERE www.studentbro.in